まいにちのプリント S-1-4-3

かぞえて　みよう②

なまえ

1 いくつ　あるでしょう。□に　すうじを
かきましょう。

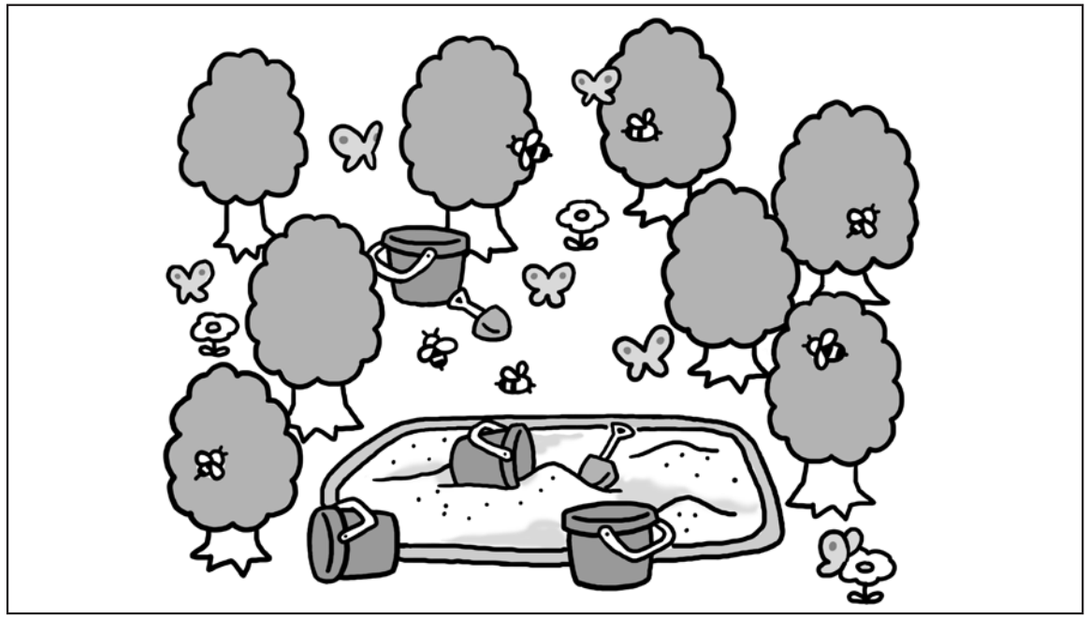

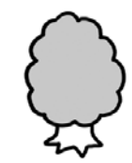

□

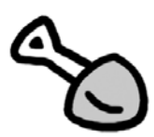

□

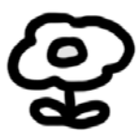

□

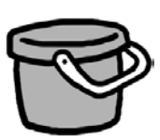

□

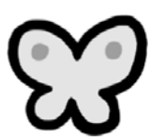

□

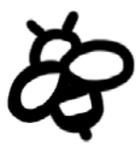

□

2 いくつ　あるでしょう。□に　すうじを
かきましょう。

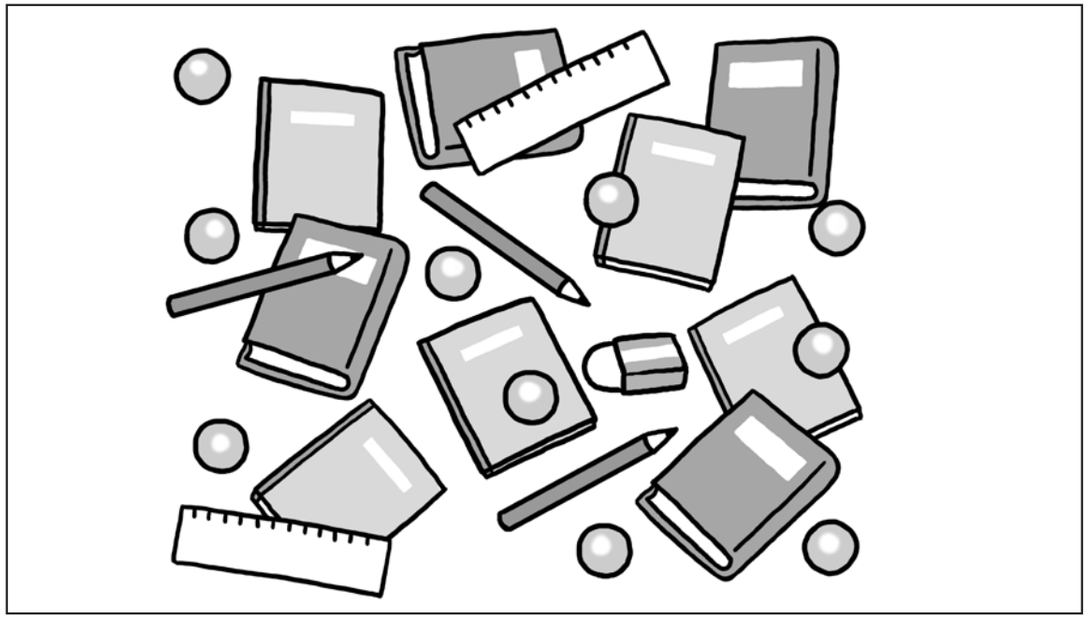

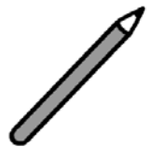

□

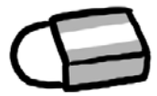

□

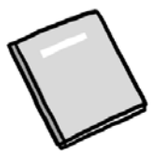

□

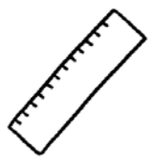

□

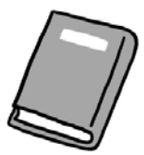

□

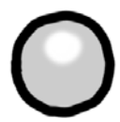

□

絵を見て、数を数えましょう。バラバラになった絵でも、○や斜め線などの印をつけていきながら、きちんと数えられるようにしましょう。数字の読み方や書き順も、気を付けて見てあげてください。
一緒に声を出しながら数字を読むと、より一層効果があります。

まいにちのプリント S-1-4-9

すうじの　ならびかた②

なまえ

1　□に　あてはまる　すうじを　かきましょう。

① 5 ― 6 ― 7 ― □

② 3 ― 4 ― 5 ― □

③ 0 ― 1 ― 2 ― □

④ 7 ― 8 ― 9 ― □

2　□に　あてはまる　すうじを　かきましょう。

① 4 ― 3 ― 2 ― □

② 10 ― □ ― 8 ― 7

③ 5 ― 4 ― 3 ― □

④ 9 ― 8 ― 7 ― □

3つの数字の並び方を見て、ますにあてはまる数字を考えましょう。数字が左から小さい順に並んでいる問題と、左から大きい順に並んでいる問題の2つがあります。左から大きい順に並んでいる問題のほうが間違えやすいので、注意深く取り組みましょう。

まいにちのプリント S-1-4-3

かぞえて　みよう②

なまえ

かずを　かぞえる　ときは、ひとつ　ひとつ　○などの　しるしを　つけて、かぞえわすれの　ないように　かぞえましょう。

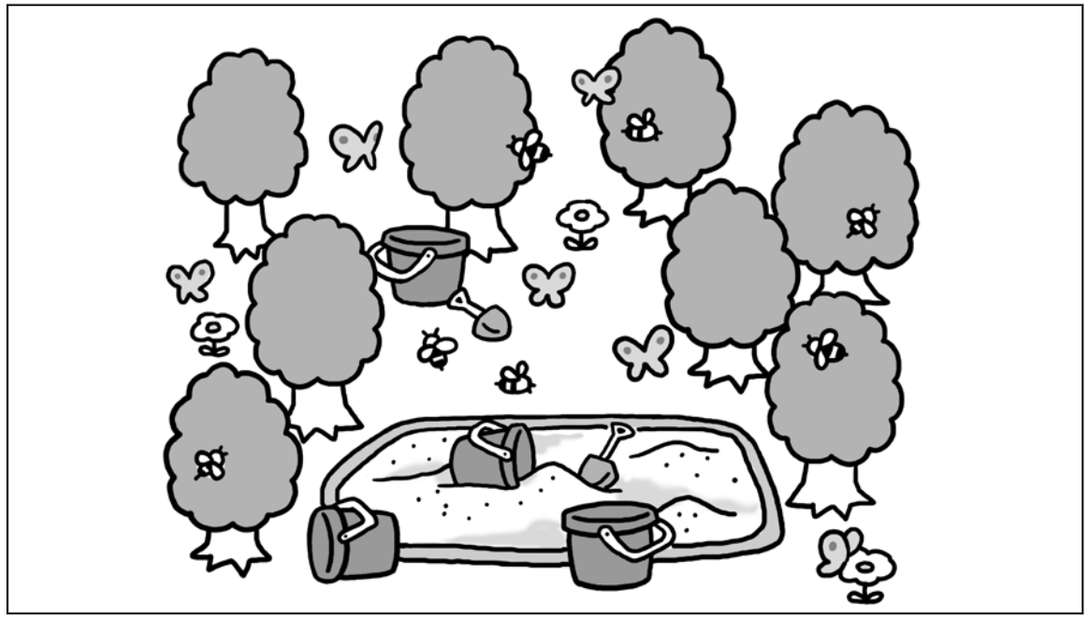

1 いくつ　あるでしょう。□に　すうじを　かきましょう。

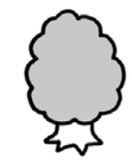

はち

8

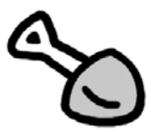

に

2

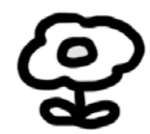

さん

3

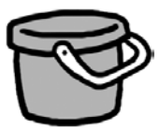

し

4

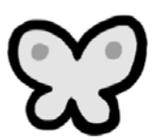

ろく

6

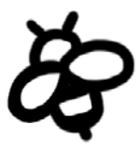

しち

7

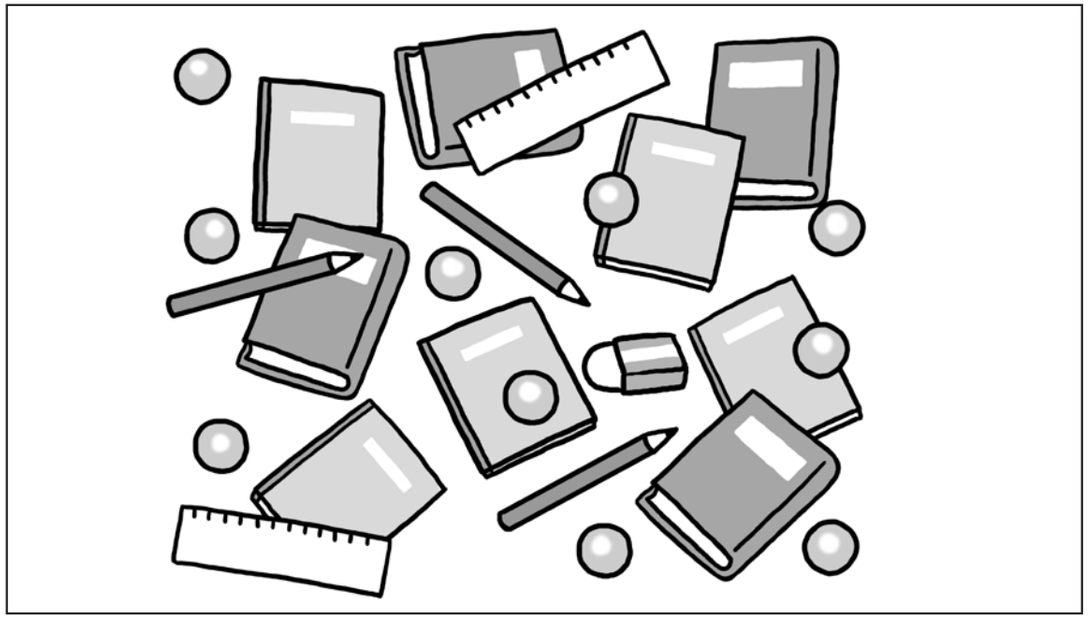

2 いくつ　あるでしょう。□に　すうじを　かきましょう。

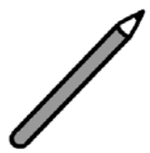

さん

3

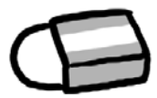

いち

1

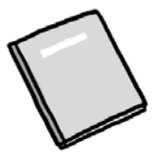

ご

5

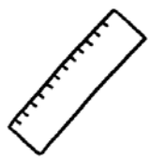

に

2

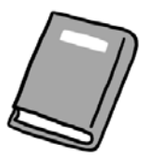

よん

4

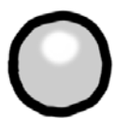

じゅう

10

絵を見て、数を数えましょう。バラバラになった絵でも、○や斜め線などの印をつけていきながら、きちんと数えられるようにしましょう。数字の読み方や書き順も、気を付けて見てあげてください。
一緒に声を出しながら数字を読むと、より一層効果があります。

まいにちのプリント S-1-4-9

すうじの　ならびかた②

なまえ

すうじの　ならびかたが　わからなくなった　ときは、S−1−4−8の　プリントを　みて　みよう。

1は、ひだりから　かずの　ちいさい　じゅんに　ならんでいるよ。

1　□に　あてはまる　すうじを　かきましょう。

1　ふえる。　1　ふえる。　1　ふえる。

① 5 — 6 — 7 — 8

② 3 — 4 — 5 — 6

③ 0 — 1 — 2 — 3

④ 7 — 8 — 9 — 10

2は、ひだりから　かずの　おおきい　じゅんに　ならんでいるよ。

2　□に　あてはまる　すうじを　かきましょう。

1　へって　いる。　1　へって　いる。　1　へって　いる。

① 4 — 3 — 2 — 1

1　へって　いる。　1　へって　いる。　1　へって　いる。

② 10 — 9 — 8 — 7

③ 5 — 4 — 3 — 2

④ 9 — 8 — 7 — 6

すうじを　こえに　だして　よみながら　プリントを　すると、すらすら　できるように　なるよ。

3つの数字の並び方を見て、ますにあてはまる数字を考えましょう。数字が左から小さい順に並んでいる問題と、左から大きい順に並んでいる問題の2つがあります。左から大きい順に並んでいる問題のほうが間違えやすいので、注意深く取り組みましょう。